Symétrie axiale

Exercice 1

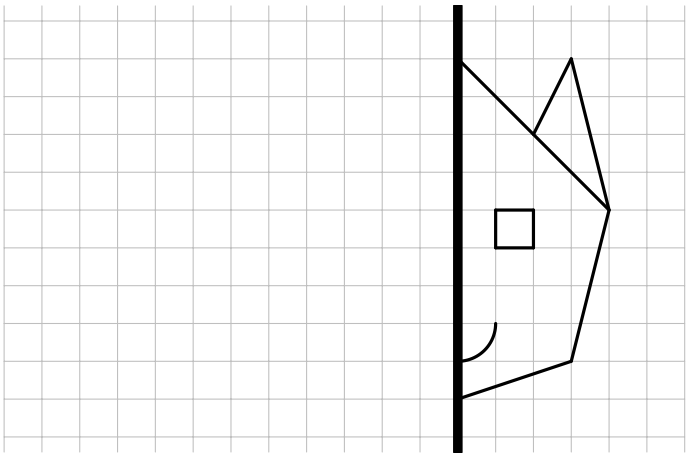

Construis le symétrique de la figure par rapport à la droite en utilisant le quadrillage.

Exercice 2

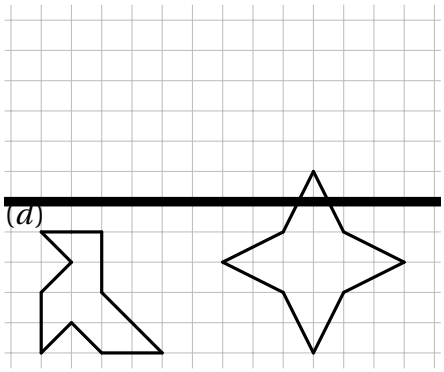

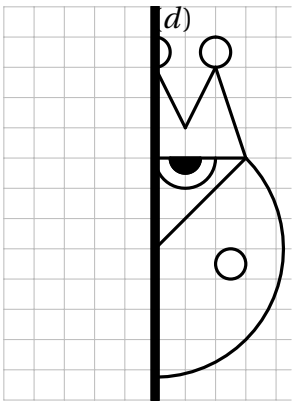

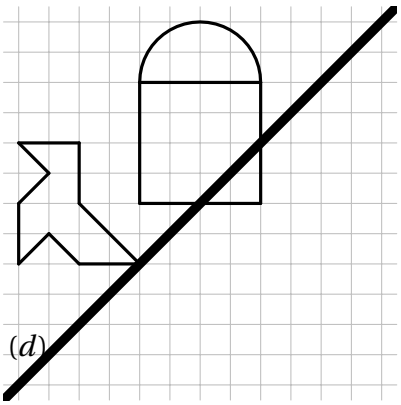

Construis le symétrique de chaque figure par rapport à la droite (d) en utilisant le papier quadrillé ou pointé.

Exercice 3

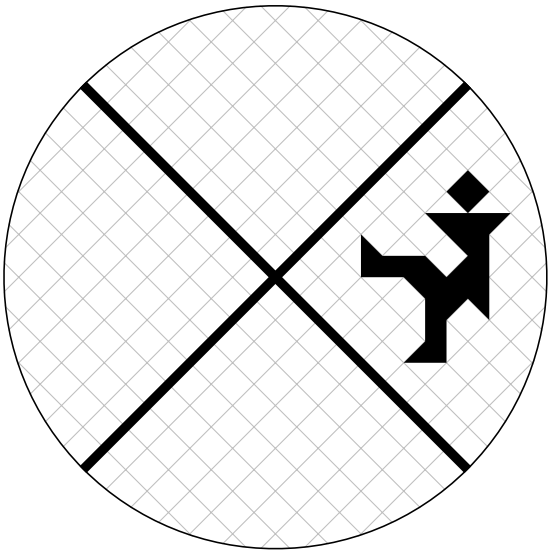

Construis les symétriques du personnage pour que les axes en orange soient les axes de symétrie de la figure.